Fourth Day of Christmas Math Challenge

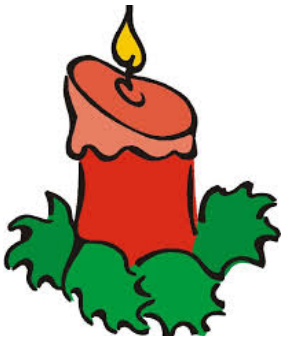 + 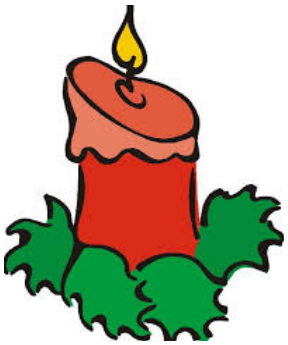 − 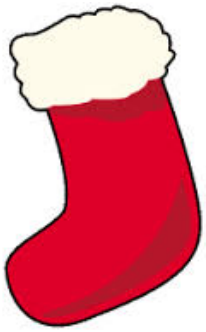 = 15

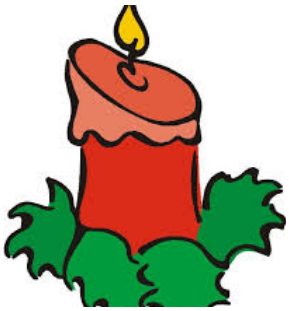 − 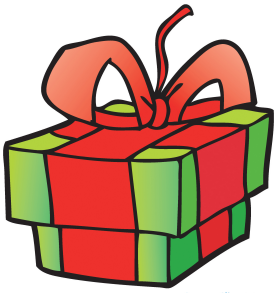 = 3

© www.ClipartsFree.c

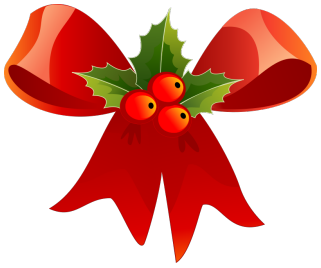 = 9 − 3 + 2

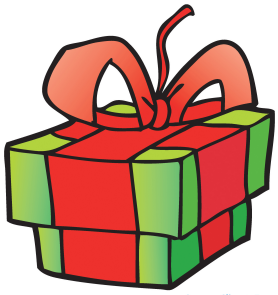 + 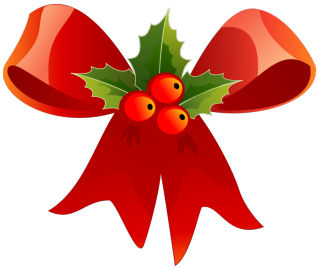 = 15

© www.ClipartsFree.c

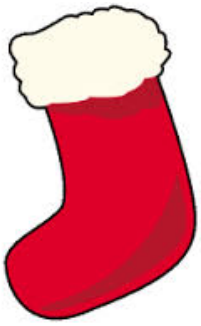 = ?

#4